Die ganze Stunde

Conni hat eine Uhr gebastelt. Doch die Zeiger fallen immer wieder ab.

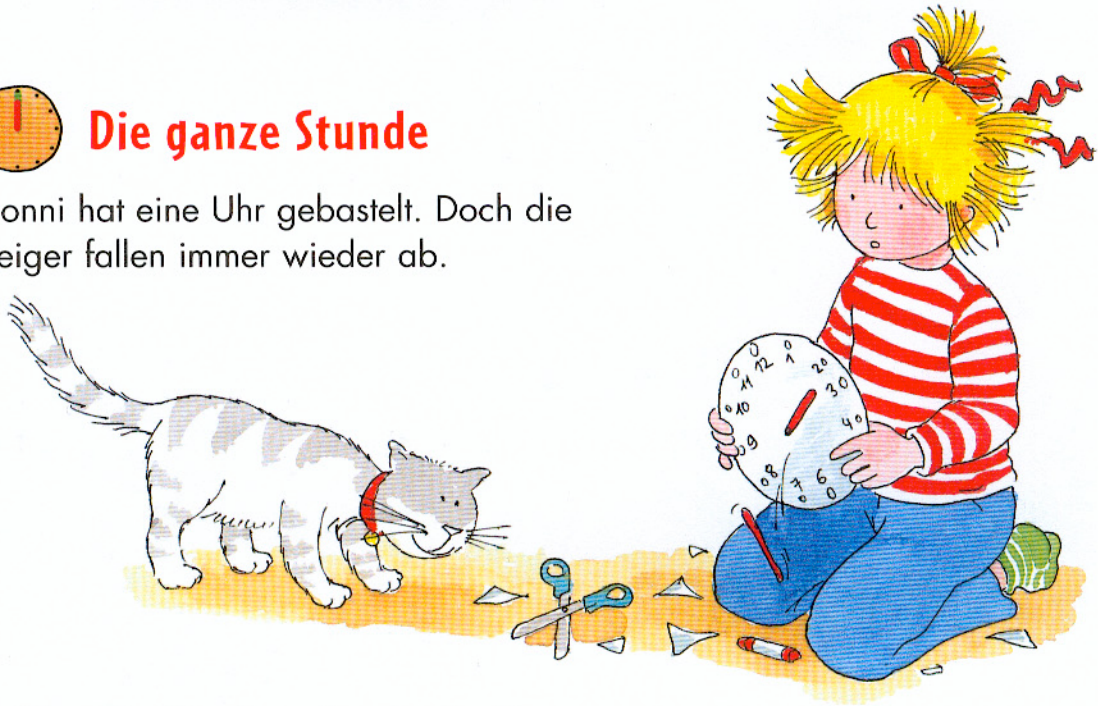

Zeichne die Stundenzeiger in die Uhren.

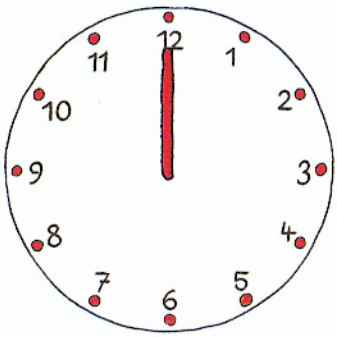

Es ist 4 Uhr.

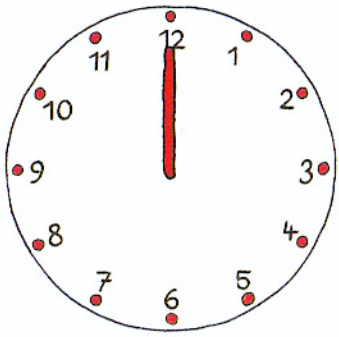

Es ist 3 Uhr.

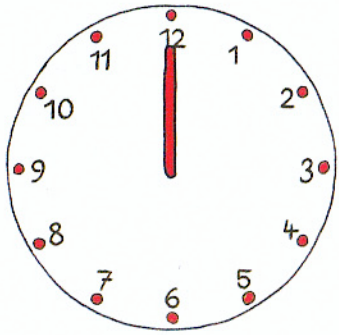

Es ist 7 Uhr.

Zeichne jetzt die Minutenzeiger ein.

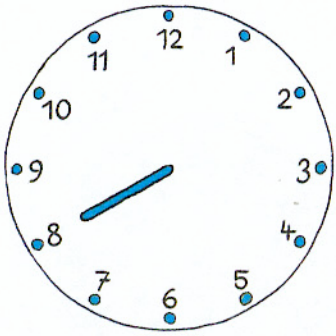

Es ist 8 Uhr.

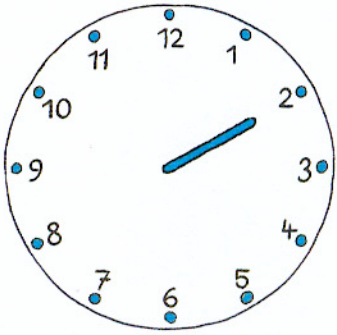

Es ist 2 Uhr.

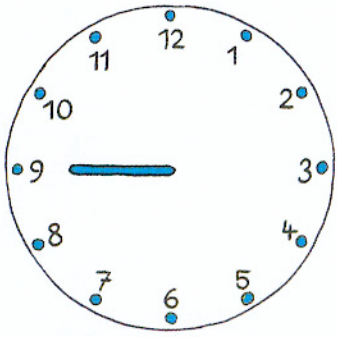

Es ist 9 Uhr.